Cuadernillo de actividades

EJERCICIOS NUMÉRICOS PARA NIÑOS AUTISTAS

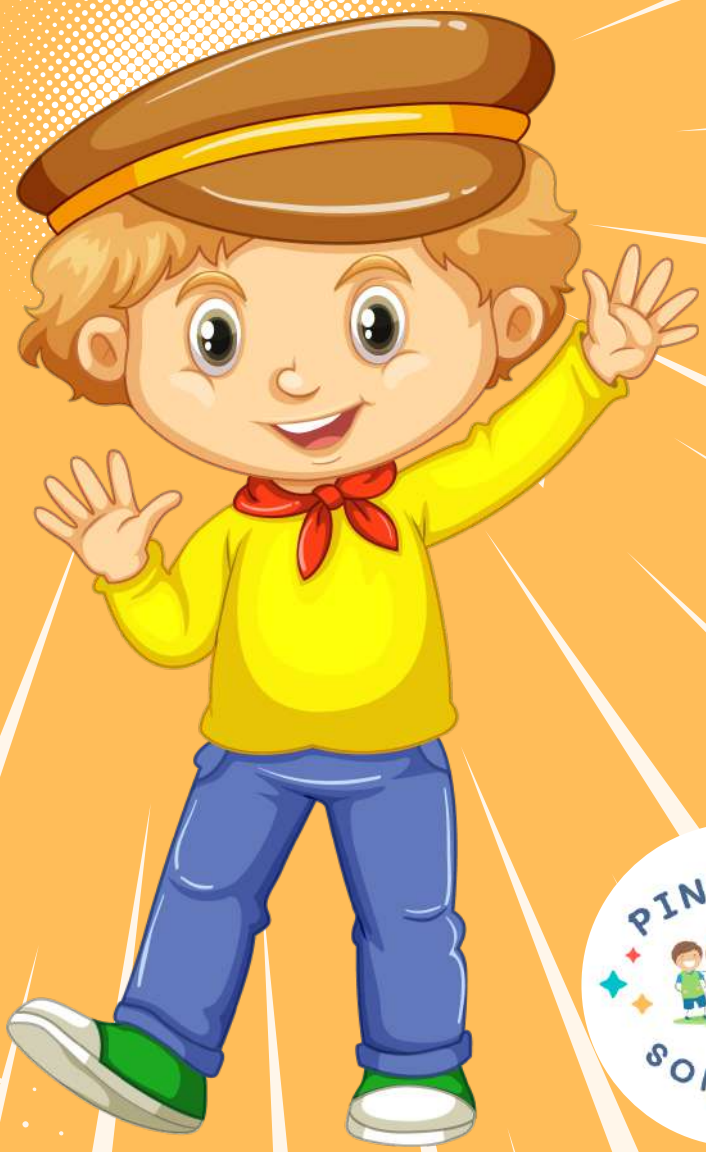

PINTANDO SONRISAS

Instrucciones.

Con estos ejercicio de iniciación al conteo, los niños y las niñas deberán colocar en los cuadros el número de animales o frutos que encuentren en las ilustraciones.

Tip.
Estos materiales se pueden plastilizar para que al escribir sobre ellos con un plumón de agua, sea fácil borrar y volver a utilizar.

@pintandosonrisasmexico

¿Cuántos animales marinos hay en la pecera?

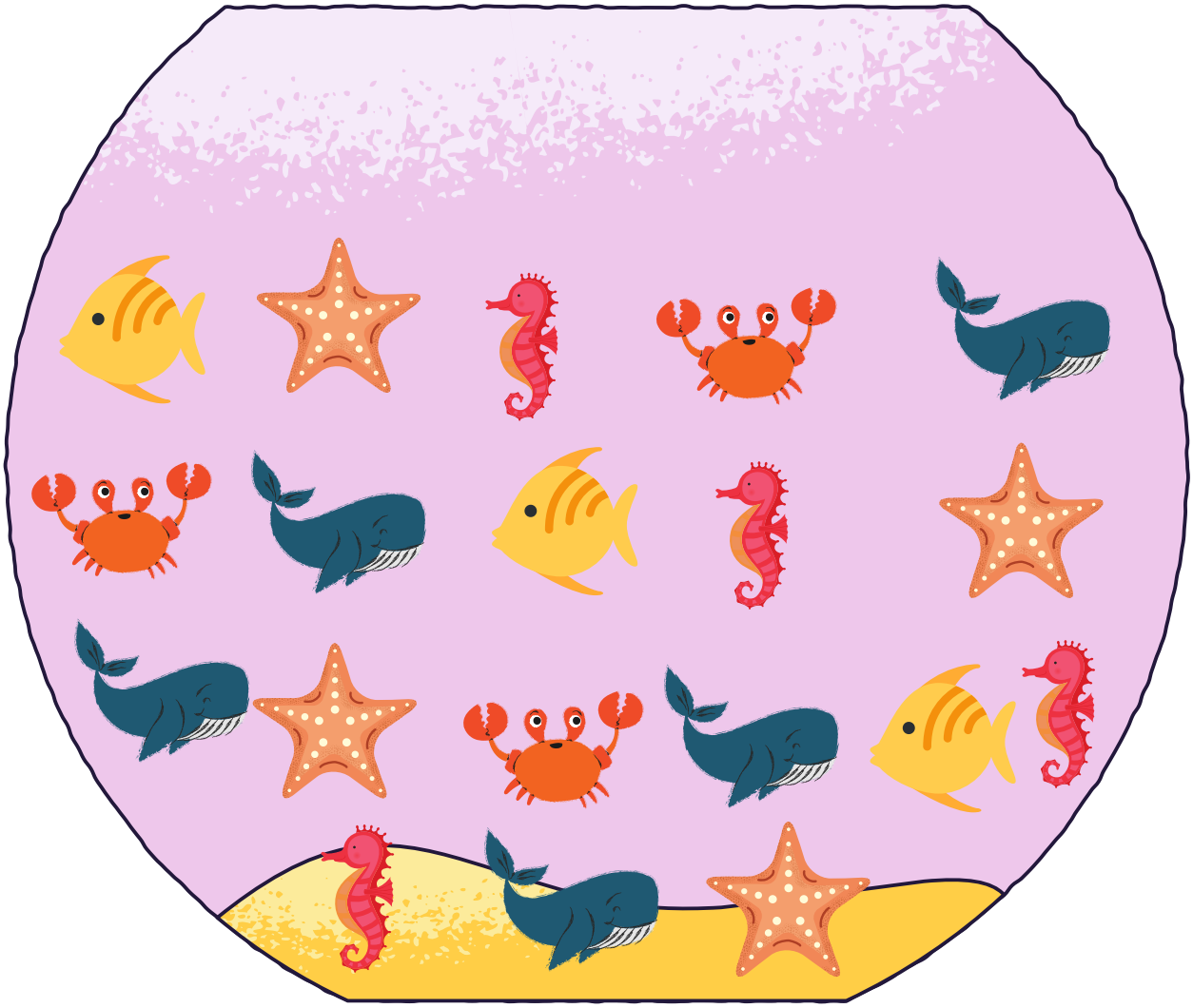

@pintandosonrisasmexico

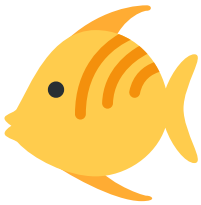

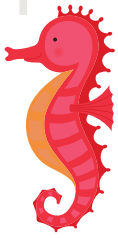

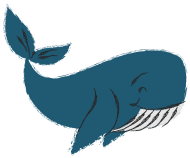

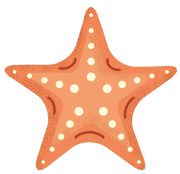

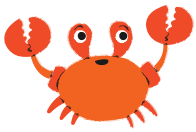

¿Cuántas figuras hay en la pizarra?

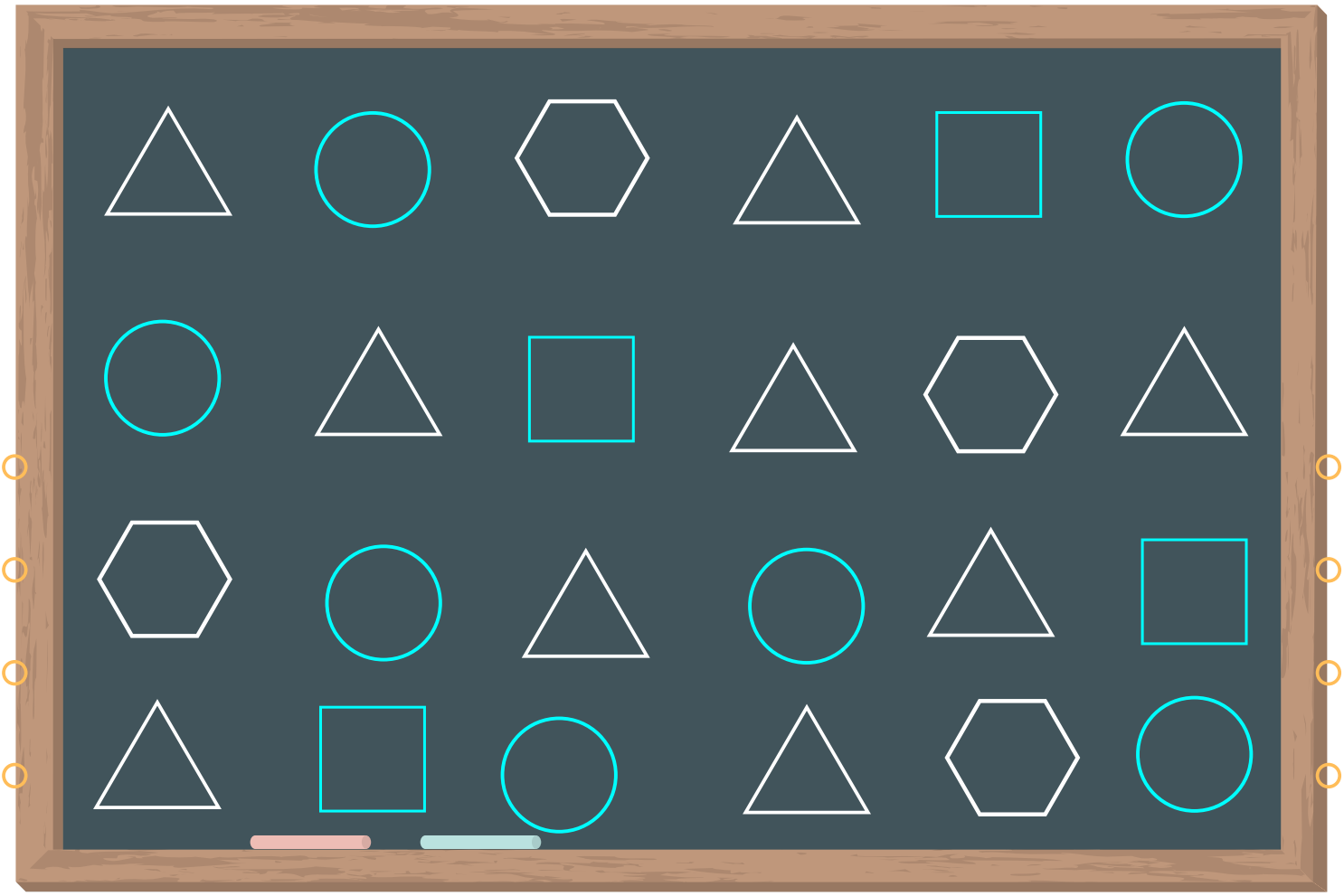

@pintandosonrisasmexico

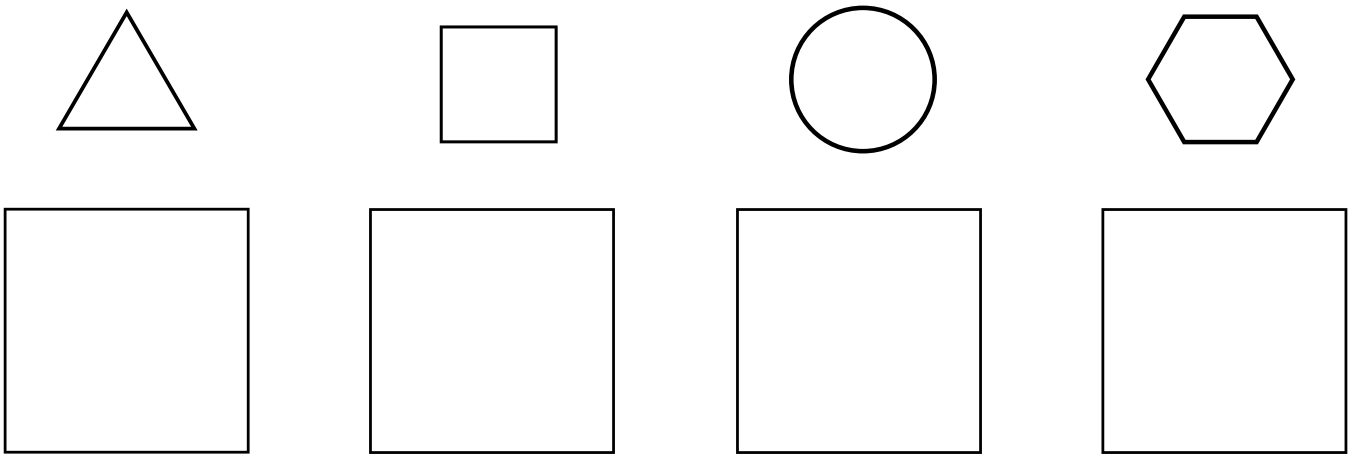

¿Cuántos aviones, aves y nubes ves en el cielo?

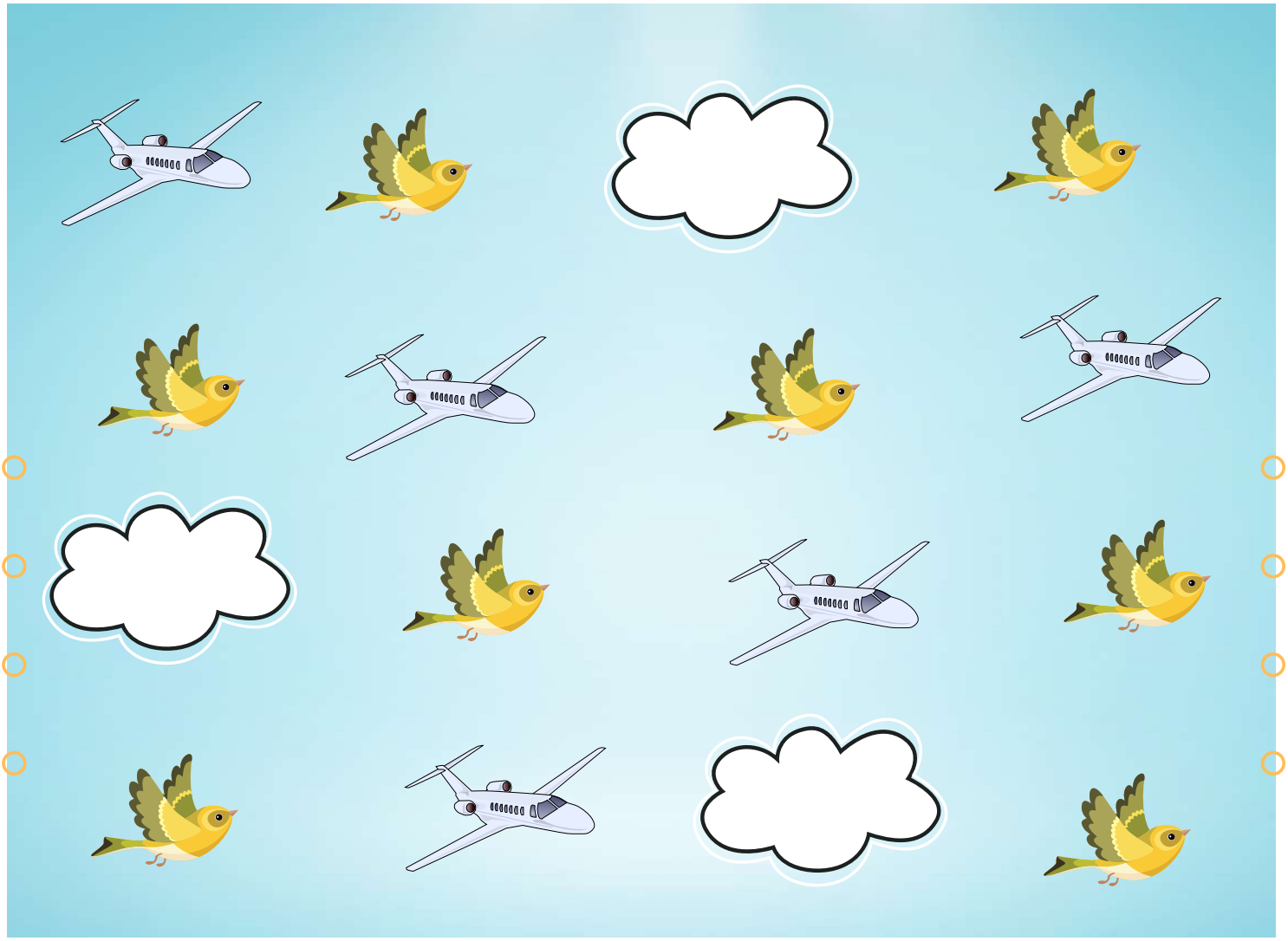

@pintandosonrisasmexico

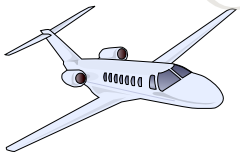

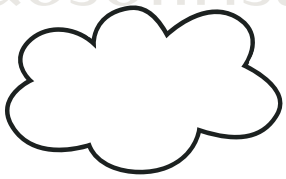

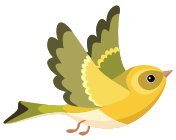

Cuenta lo que ves en el espacio.

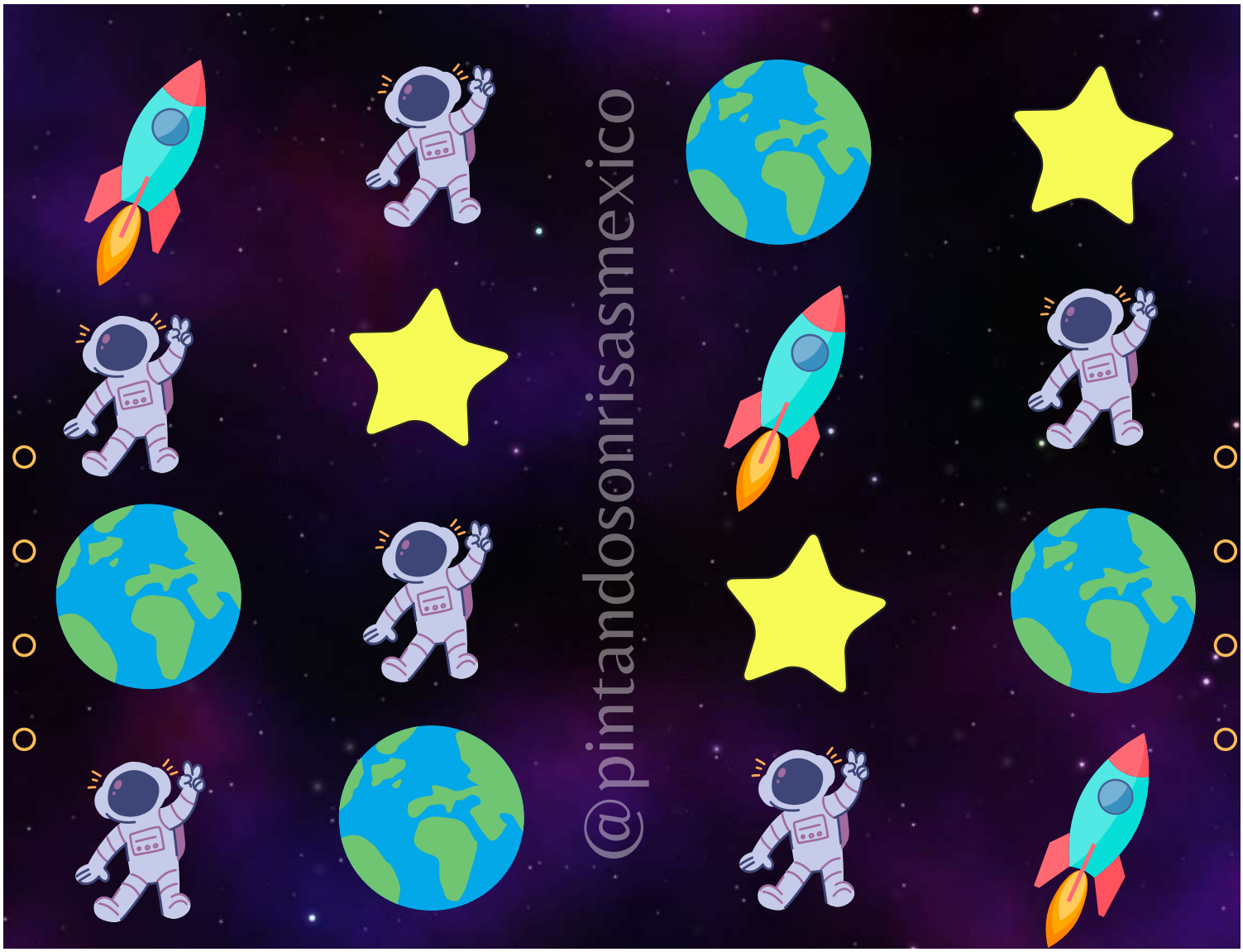

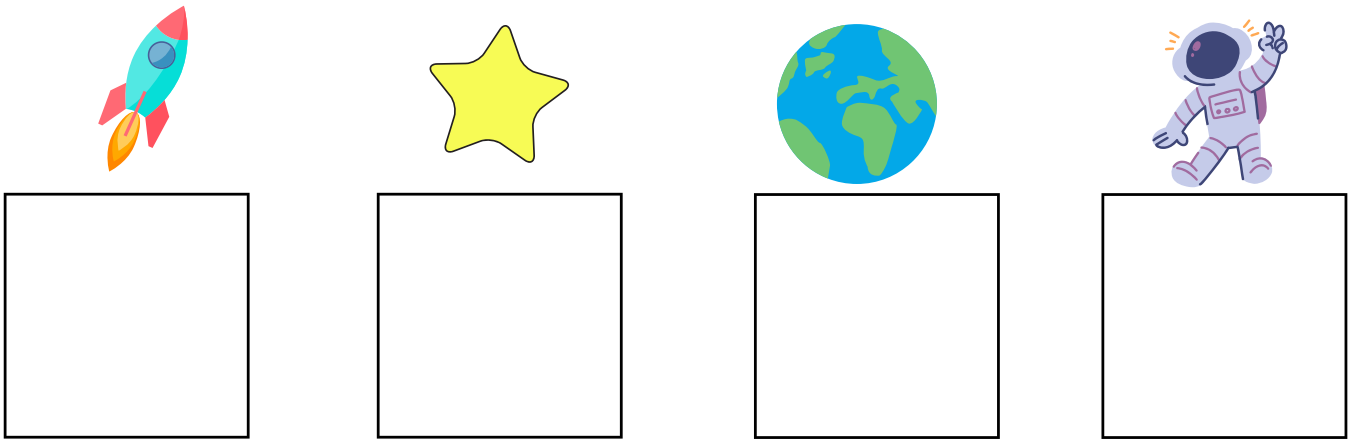

Cuenta lo que ves en el fondo del mar.

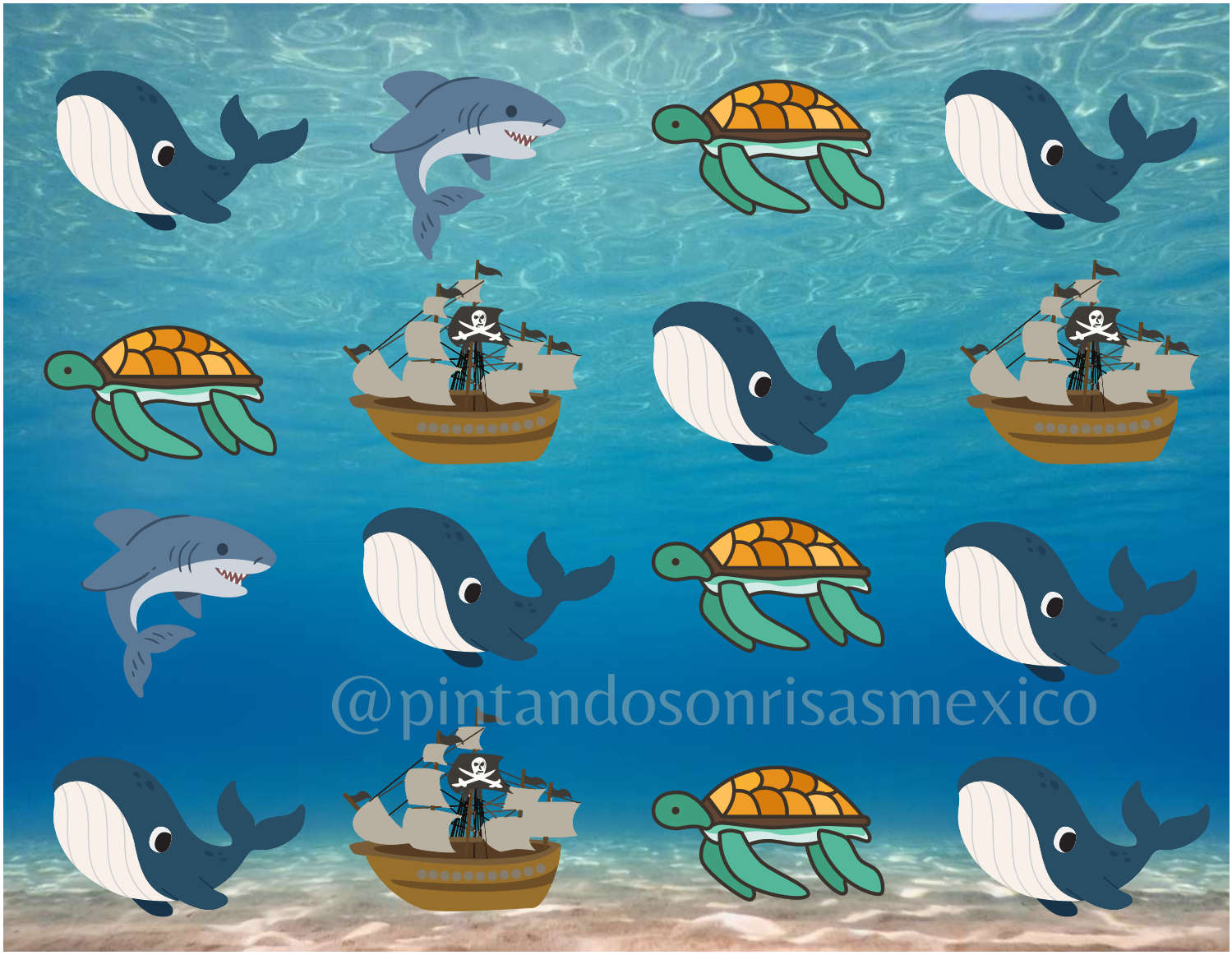

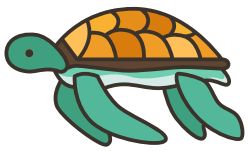

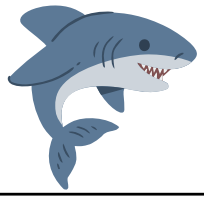

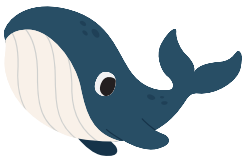

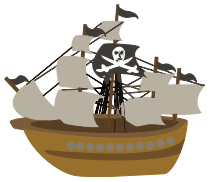

¿Cuántos círculos de cada color ves en la pared?

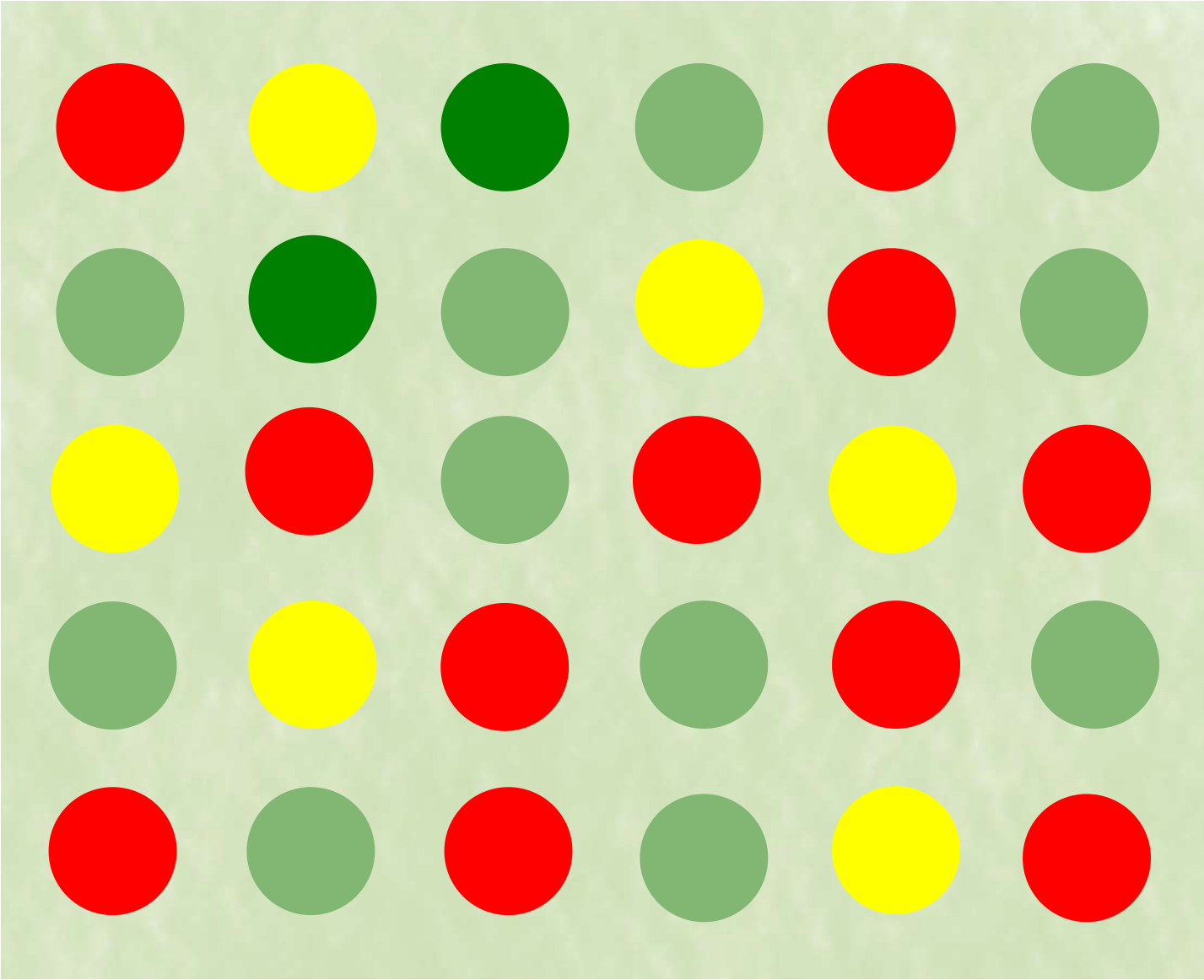

@pintandosonrisasmexico

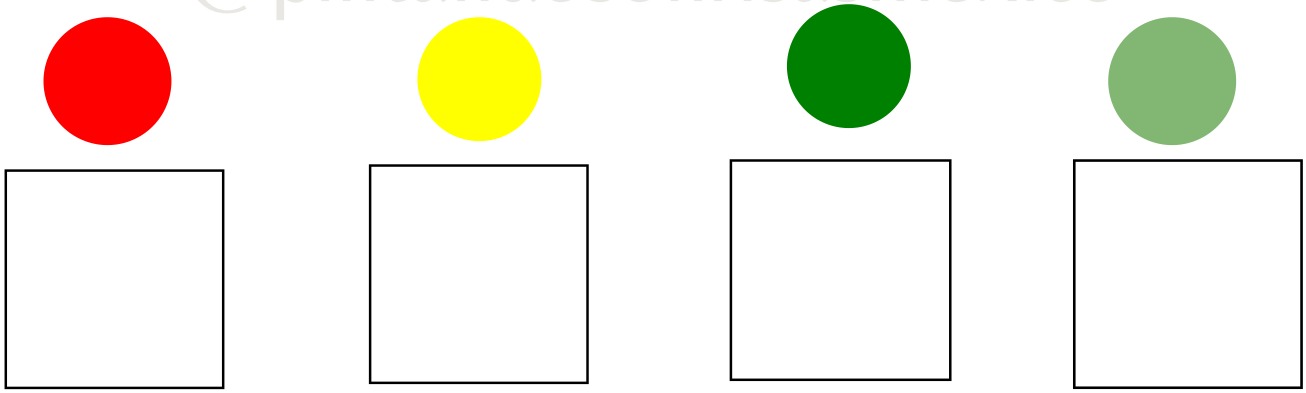

¿Cuántos animales hay en el campo?

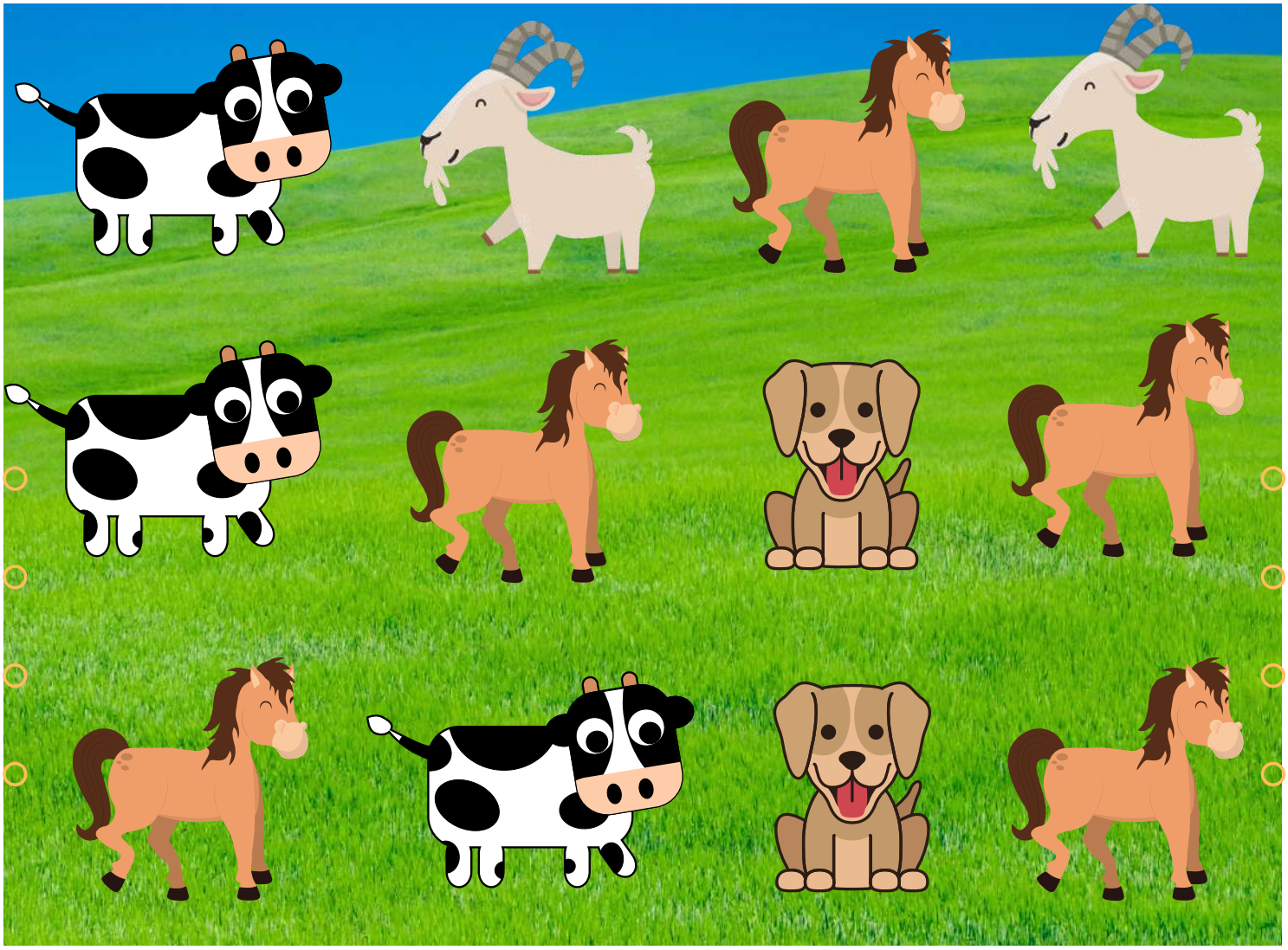

@pintandosonrisasmexico

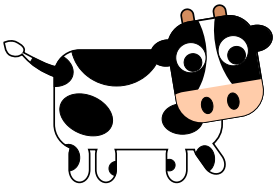

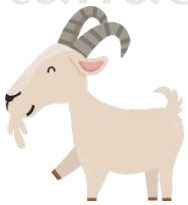

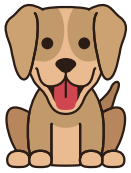

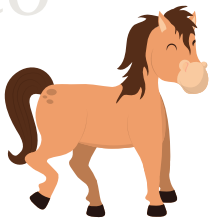

¿Cuánta ropa hay en el armario?

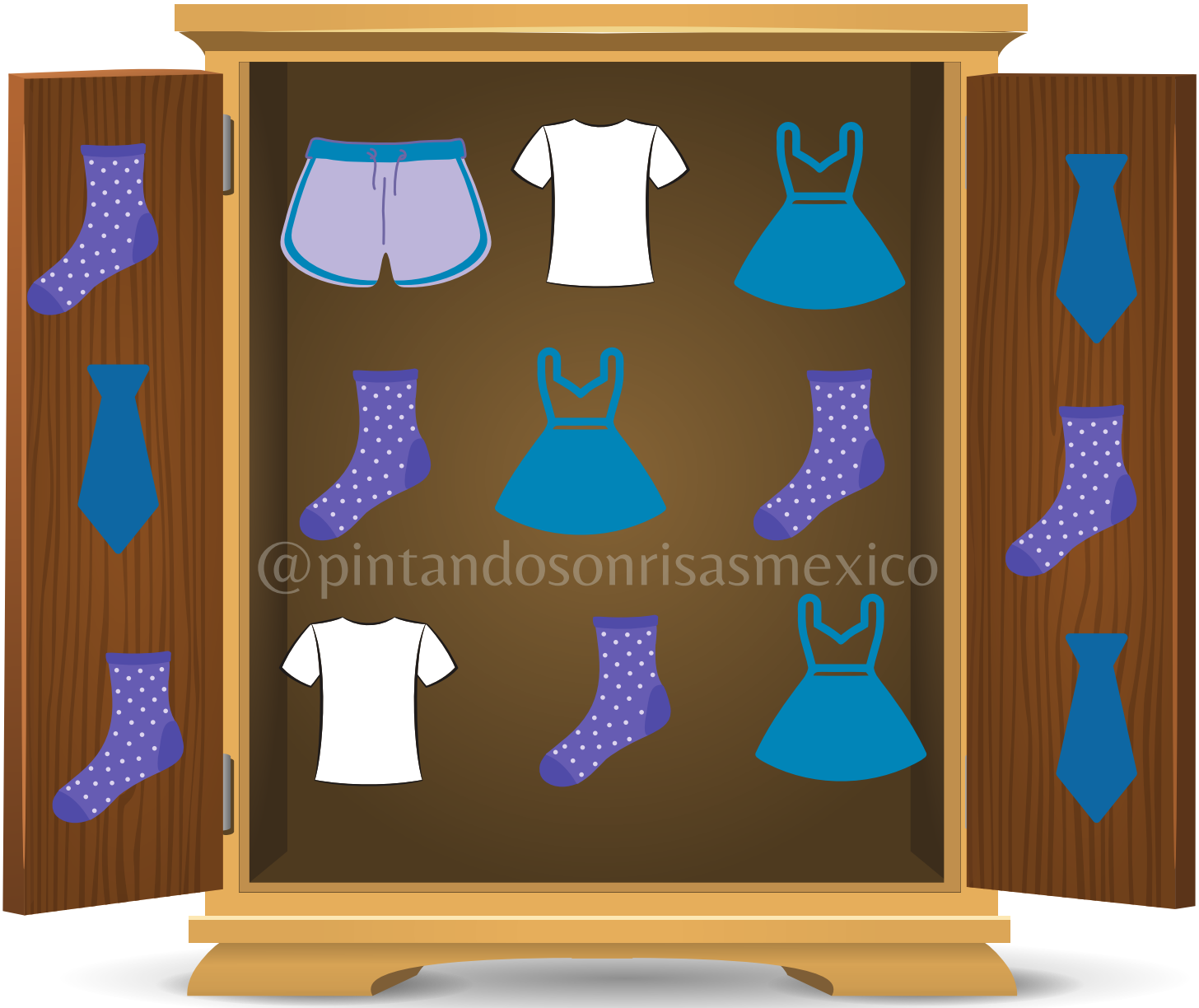

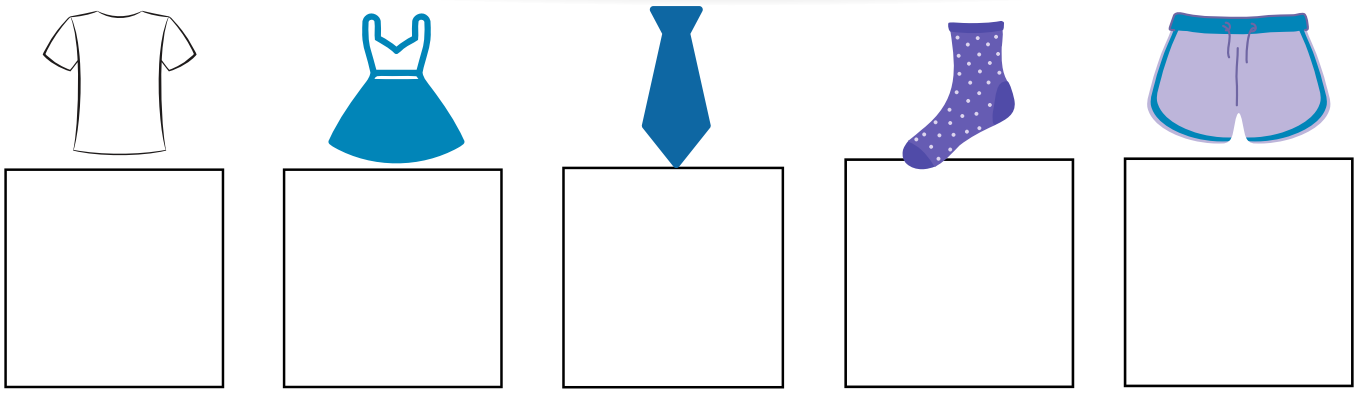

¿Cuántos sombreros ves en la libreta?

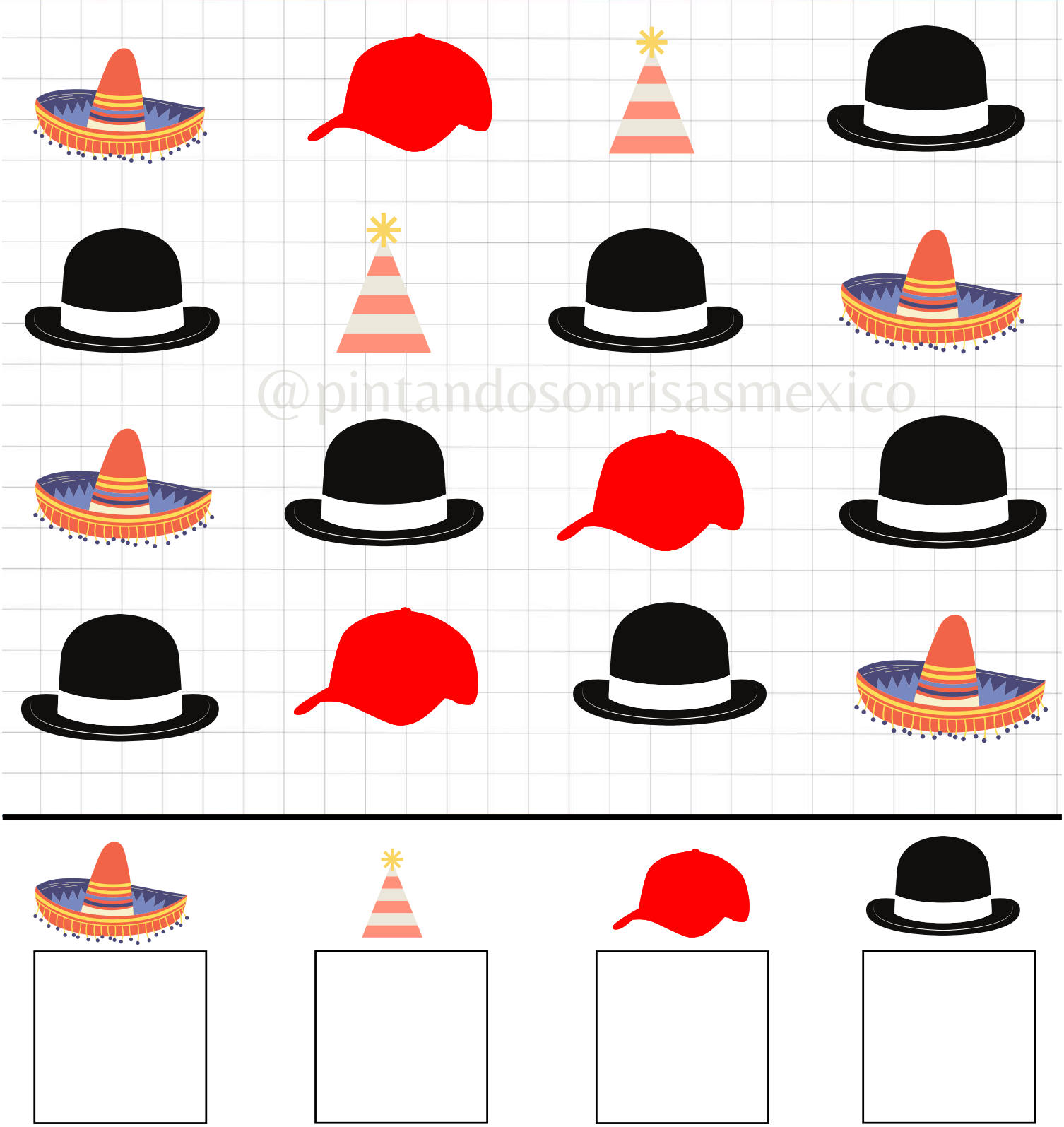

¿Cuántos frutos hay en el árbol?

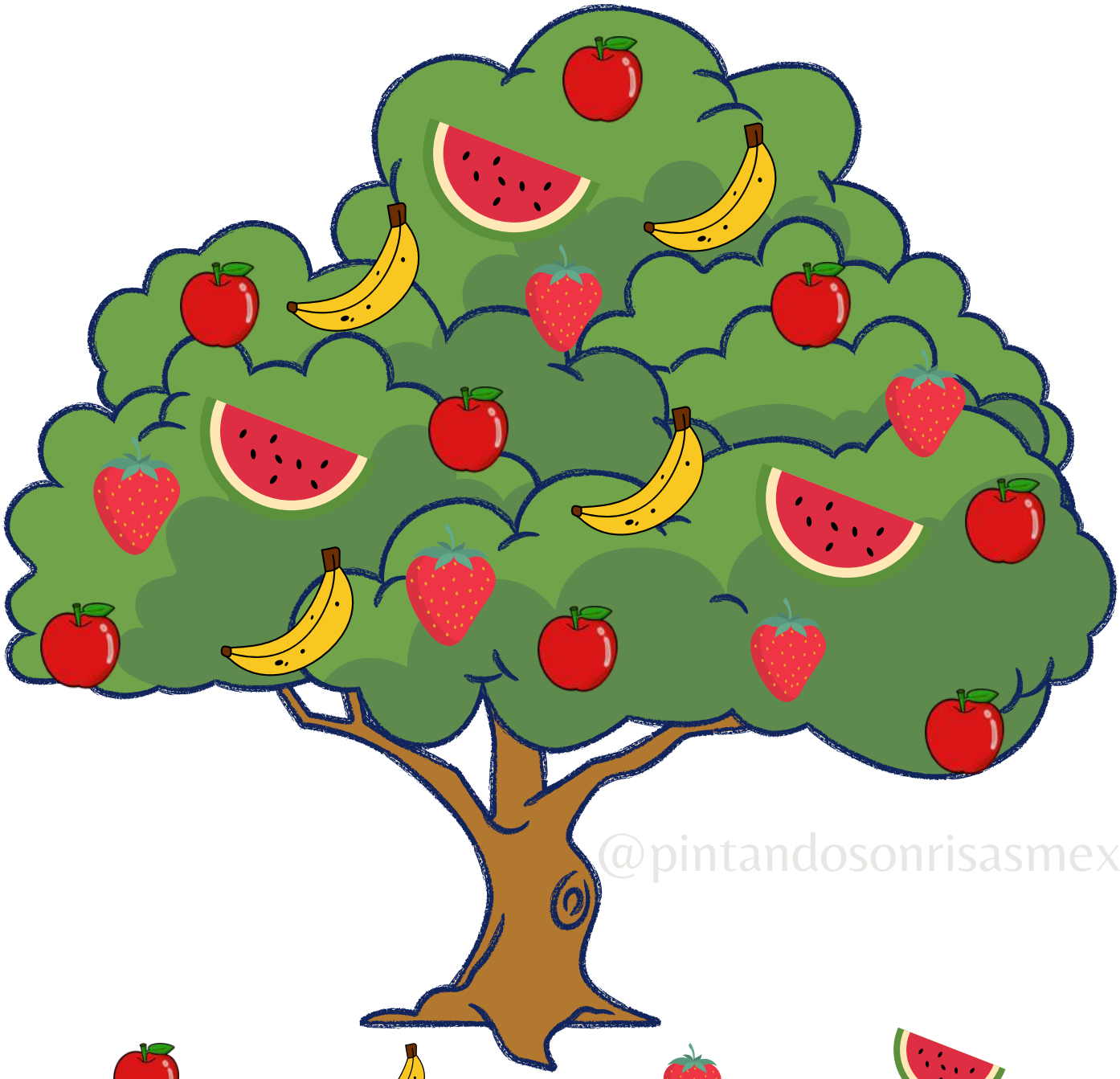

@pintandosonrisasmexico

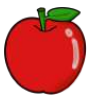

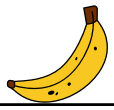

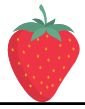

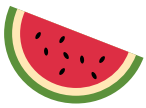

1. Escribe las decenas y unidades de cada cifra

79

UNIDADES	DECENAS

56

UNIDADES	DECENAS

41

UNIDADES	DECENAS

12

UNIDADES	DECENAS

74

UNIDADES	DECENAS

63

UNIDADES	DECENAS

@pintandosonrisasmexico

22

UNIDADES	DECENAS

84

UNIDADES	DECENAS

77

UNIDADES	DECENAS

1. Escribe las decenas y unidades de cada cifra

69

UNIDADES	DECENAS

44

UNIDADES	DECENAS

02

UNIDADES	DECENAS

65

UNIDADES	DECENAS

16

UNIDADES	DECENAS

95

UNIDADES	DECENAS

@pintandosonrisasmexico

32

UNIDADES	DECENAS

98

UNIDADES	DECENAS

36

UNIDADES	DECENAS